慶應義塾大学大学院経営管理研究科修士課程（EMBA）入学試験（2026年２月）

筆 記 試 験 （問題用紙）

受験番号		氏名	

（試験時間　60 分）

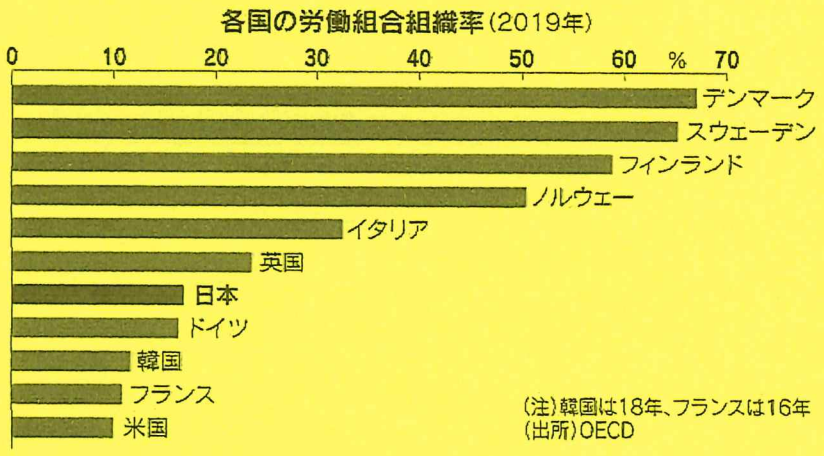

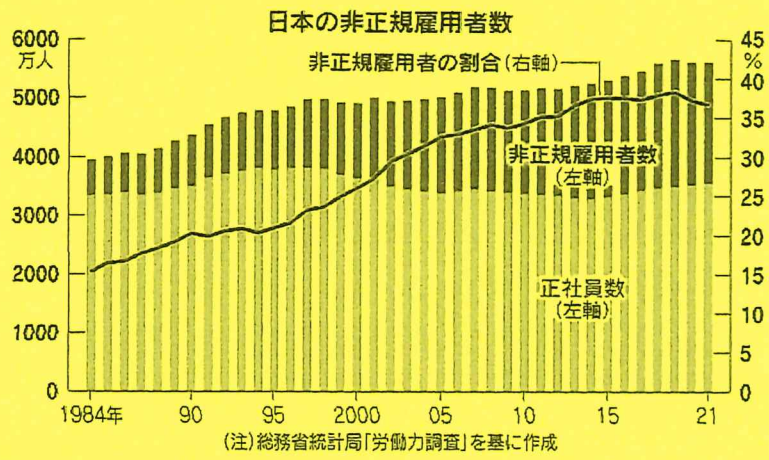

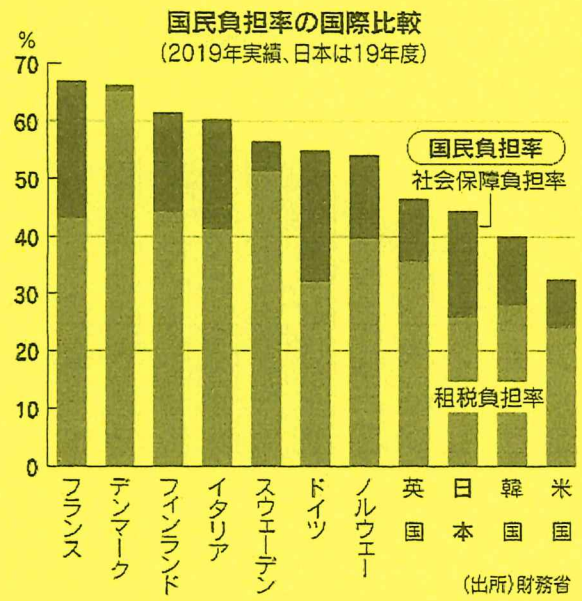

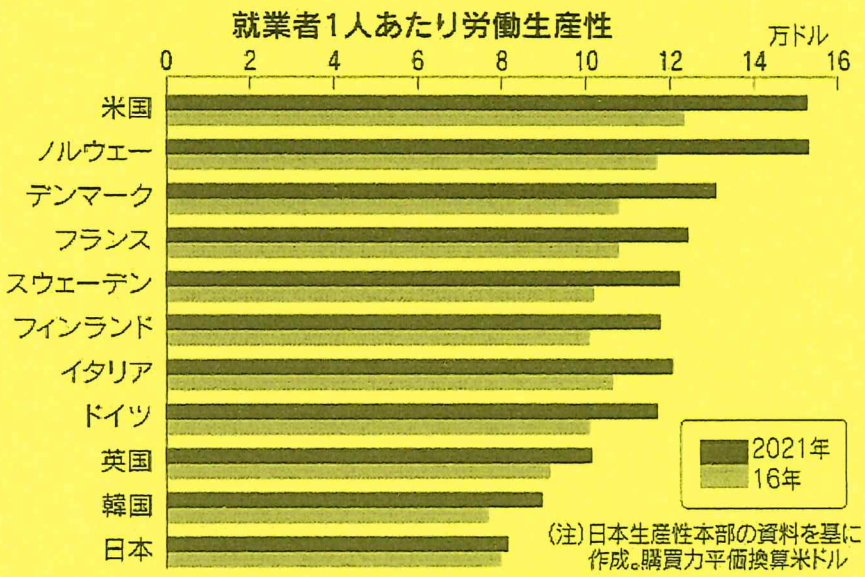

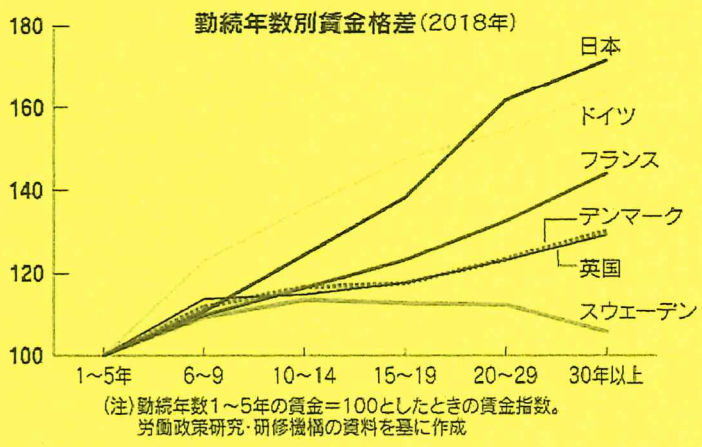

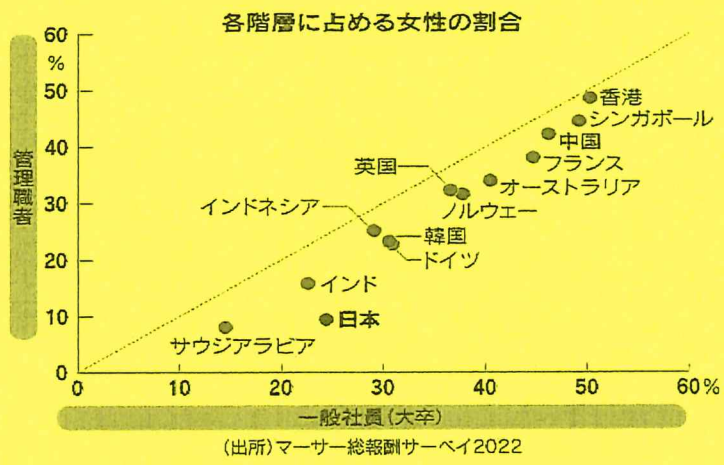

以下の６つのグラフは日本における雇用や労働環境などに関連するものです。これらのグラフに関して、後述の設問に答えてください。解答はすべて解答用紙（１枚、おもてのみ）に記述してください。

出典：日本経済新聞 2023 年 1 月 23 日付朝刊「会社と社員　変革の歴史」

（設問）これらのグラフを用いて日本企業や日本経済における課題を論じてください。また、企業経営者の立場から、それらの課題に対する対応策を考えてください。解答に際してはすべてのグラフを用いる必要はありませんが、できる限り多くのグラフを用いて論述を展開してください。